Mystery Money Grid (Euro)

Can you work out what the missing coins are?

	€ 0.26	€ 0.16	€ 0.16	€ 0.13	€ 0.15	€ 0.11
€ 0.19	1		1		5	2
€ 0.16	5	2		1	2	
€ 0.15	5	5		2		1
€ 0.12		1		2	1	1
€ 0.23		2	5	1		5
€ 0.12	5		2	2	1	

interactiveResources
www.interactive-resources.co.uk

Mystery Money Grid (Euro)

Can you work out what the missing coins are?

	€ 0.26	€ 0.16	€ 0.16	€ 0.13	€ 0.15	€ 0.11
€ 0.19	1	5	1	5	5	2
€ 0.16	5	2	5	1	2	1
€ 0.15	5	5	1	2	1	1
€ 0.12	5	1	2	2	1	1
€ 0.23	5	2	5	1	5	5
€ 0.12	5	1	2	2	1	1

interactiveResources
www.interactive-resources.co.uk