Mystery Money Grid (Euro)

Can you work out what the missing coins are?

	€ 0.39	€ 0.15	€ 0.28	€ 0.26	€ 0.19	€ 0.47
€ 0.38	10		10	5		10
€ 0.26		5	2	5	2	
€ 0.23			2	5	2	10
€ 0.39	10		2	5	10	
€ 0.27	10	2		1		2
€ 0.21		2		5	2	5

interactiveResources
www.interactive-resources.co.uk

Mystery Money Grid (Euro)

Can you work out what the missing coins are?

	€ 0.39	€ 0.15	€ 0.28	€ 0.26	€ 0.19	€ 0.47
€ 0.38	10	2	10	5	1	10
€ 0.26	2	5	2	5	2	10
€ 0.23	2	2	2	5	2	10
€ 0.39	10	2	2	5	10	10
€ 0.27	10	2	10	1	2	2
€ 0.21	5	2	2	5	2	5

interactiveResources
www.interactive-resources.co.uk