How much ?

Name _____

1. 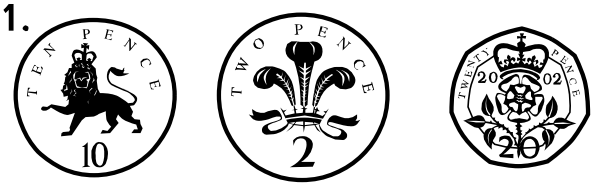

2. 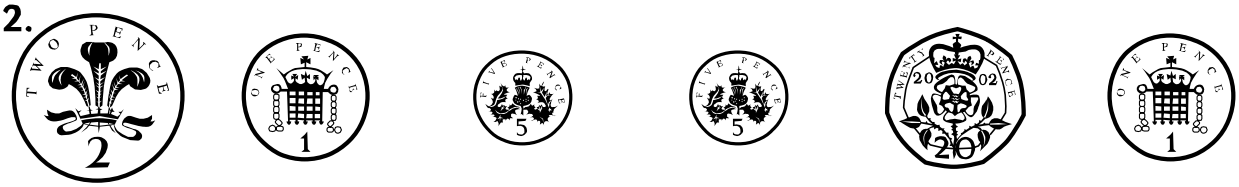

3. 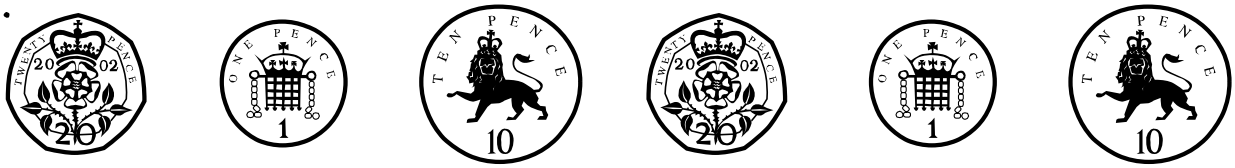

4. 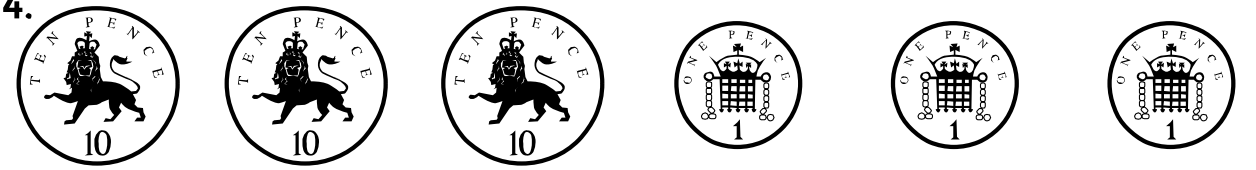

5. 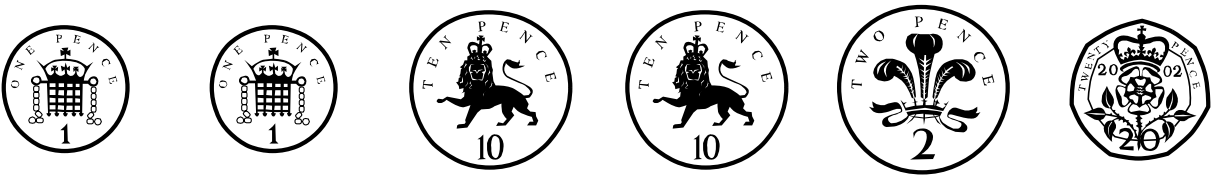

6. 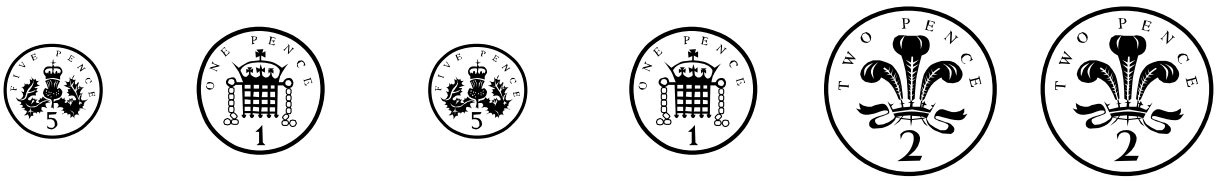

7. 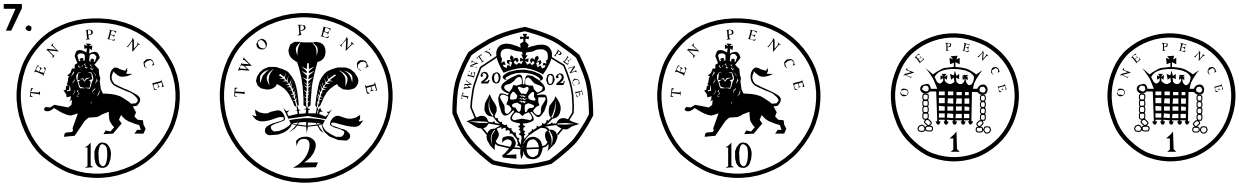

8. 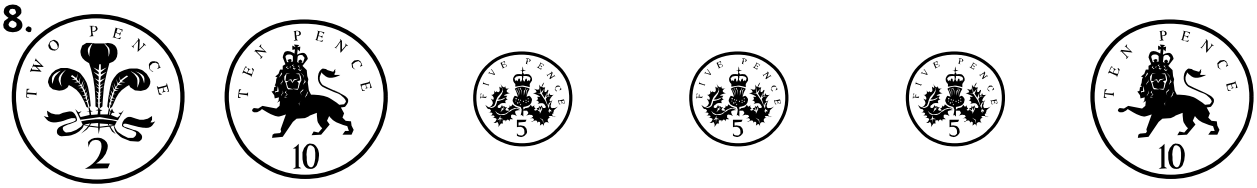

9. 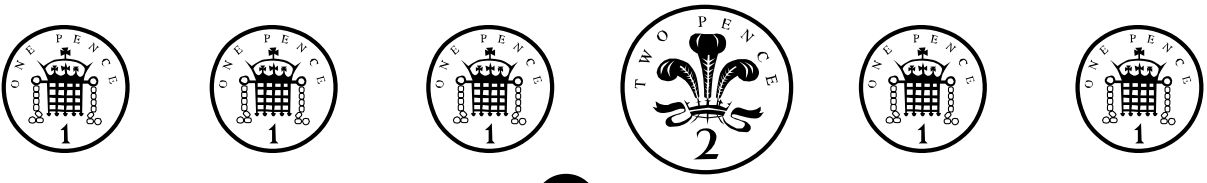

interactiveResources
www.interactive-resources.co.uk